Transzformációk, függvénytulajdonságok

Hekkelné Zsiros
Ildikó
Submitted by Hekkelné Zsiros Ildikó on 2024. 06. 08., szo – 21:26
Type of lesson / project plan
Lesson plan
Sector
Természettudományok, matematika és statisztika
Topic, learning area
Trigonometria
Vocational subject(s)
Matematika
Grade
11. évfolyam
Learning and development goals
− Röpdolgozat eredmények megbeszélése. Az értékelés célja a tanulók fejlődésének segítése. − A függvénytani ismeretek felelevenítése, aktivizálása, az új ismeretek egy rendszerbe foglalása, gyakorlás, elmélyítés. −Alkalmazás a trigonometrikus függvényekre
Concepts
Függvénytranszformációk, függvénytulajdonságok
Required tools
Számológép, táblafilc, iratlefűző tasak, nyomtatott trigonometrikus koordináta-rendszer. Kókuszrúd, csomagolópapír, vágóeszköz
Introductory part and preparation of the lesson / project plan

Röpdolgozatok kiosztása, értékelése. (Értékelés, visszajelzés, megerősítés.)

5' Házi feladat ellenőrzése, összefüggések megállapítása:
(Tk 121.oldal Hf. 3.) A feladathoz tartozó táblázat kivetítése.
Megállapítások:
1) A sin x fgv, grafikonja a cos x fgv. grafikonjából egy x tengely irányú $+\frac{\pi}{2}$ – vel való eltolással áll elő.
2) A cos x fgv, grafikonja a sin x fgv. grafikonjából egy x tengely irányú $+\frac{\pi}{2}$ – vel való eltolással és egy x tengelyre vonatkozó tükrözéssel áll elő.

x	$-\frac{5\pi}{2}$	$-\pi$	$-\frac{\pi}{2}$	$-\frac{\pi}{4}$	0	$\frac{\pi}{6}$	$\frac{\pi}{3}$	$\frac{\pi}{2}$	$\frac{3\pi}{2}$	2π
$\sin x$	-1	0	-1	$-\frac{\sqrt{2}}{2}$	0	$\frac{1}{2}$	$\frac{\sqrt{3}}{2}$	1	-1	0
$\cos x$	0	-1	0	$\frac{\sqrt{2}}{2}$	1	$\frac{\sqrt{3}}{2}$	$\frac{1}{2}$	0	0	1
$x-\frac{\pi}{2}$	-3π	$-\frac{3\pi}{2}$	$-\pi$	$-\frac{3\pi}{4}$	$-\frac{\pi}{2}$	$-\frac{\pi}{3}$	$-\frac{\pi}{6}$	0	π	$\frac{3\pi}{2}$
$\sin(x-\frac{\pi}{2})$	0	1	0	$-\frac{\sqrt{2}}{2}$	-1	$-\frac{\sqrt{3}}{2}$	$-\frac{1}{2}$	0	0	-1
$\cos(x-\frac{\pi}{2})$	-1	0	-1	$-\frac{\sqrt{2}}{2}$	0	$\frac{1}{2}$	$\frac{\sqrt{3}}{2}$	1	-1	0

Megállapítások:

$$-\frac{5\pi}{2} = -2\pi - \frac{\pi}{2} \qquad \sin x = cos\left(x - \frac{\pi}{2}\right) \qquad \cos x = -\,sin\left(x - \frac{\pi}{2}\right) \qquad \sin(-x) = -sinx \qquad \cos(-x) = \cos x$$

Implementation of the lesson / project plan

6' Függvényábrázolás és jellemezés

1. példa: $f(x) = 2cosx + 1$

   Függvény zérushelyének meghatározása algebrai úton az f (x) = 0

$$2cosx + 1 = 0$$

$cosx = -\frac{1}{2}$ megoldása egységkörrel

Zérushelyek:

$$x_1 = \frac{2\pi}{3} + k \cdot 2\,\pi \qquad (k \in \mathbf{Z})$$

$$x_2 = \frac{4\pi}{3} + l \cdot 2\,\pi \qquad (l \in \mathbf{Z})$$

5' Függvény transzformációk csoportosítása, rendszerező áttekintése

Részösszefoglalás: Az ismeretek rendszerezése és rögzítése táblázatban.

Párok összegyűjtik az ismereteket. Kitöltendő táblázat kivetítése

Függvény-transzformációk áttekintése (0 < c)	
Függvényérték y = f(x) tr.	**Változó (x) tr.**
$f(x) + c$	$f(x + c)$
$c \cdot f(x)$	$f(c \cdot x)$
$-f(x)$	$f(-x)$

Megoldások:

y irányú tengely eltolás c – vel;
y tegely irányú nyújtás/zsugorítás c – szeresére;
x tengelyre vonatkozó tükrözés

x tengely irányú eltolás (–c) – vel
x tengely irányú zsugorítás/nyújtás 1/c-szeresére
y tengelyre vonatkozó tükrözés

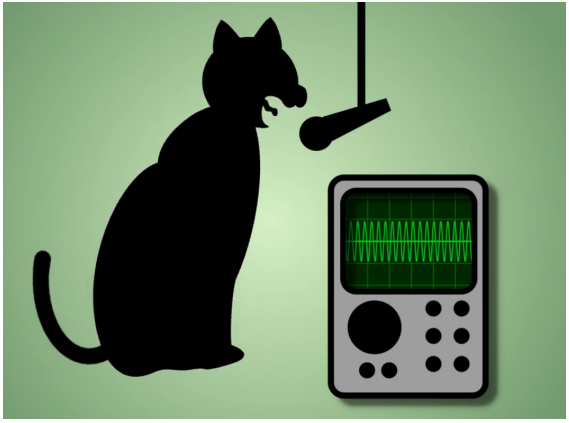

5' Zanza Tv videó: Periodikus függvények transzformálása
https://zanza.tv/matematika/osszefuggesek-fuggvenyek-sorozatok/periodikus-fuggvenyek-transzformalasa
Tantárgyközi kapcsolatok: fizika, hanghullámok, oszcilloszkóp

10' Függvényábrázolás gyakorlása
Ábrázoljuk fólián táblafilccel a megadott függvényeket!
(**Páros munka:** megbeszélik a transzformációs lépéseket.
Kooperáció fejlesztése. Egymás munkája iránti felelősség, önellenőrzés.
A páros tagjai segítik egymást a tanulásban.)
(**Eszközök:** Lefűzhető fóliatasak, bele sablon koordináta-rendszer trigonometrikus függvény ábrázolásához, táblafilc, törlőkendő.)
Nevezzük meg azokat a függvény tulajdonságokat, amelyek a transzformáció hatására megváltoztak!

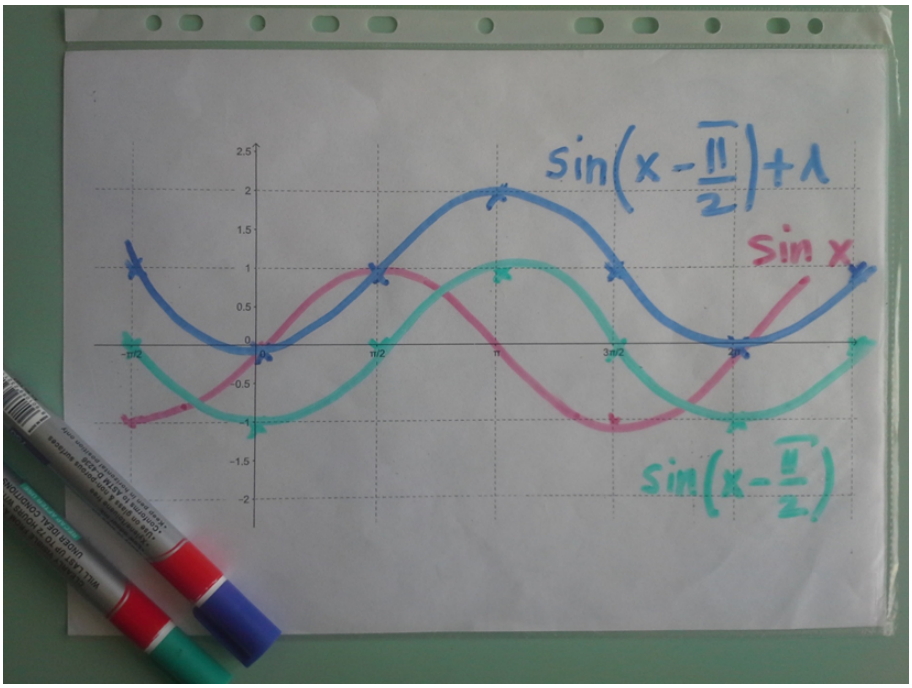

Ellenőrzés: GeoGebra programmal kivetítve.

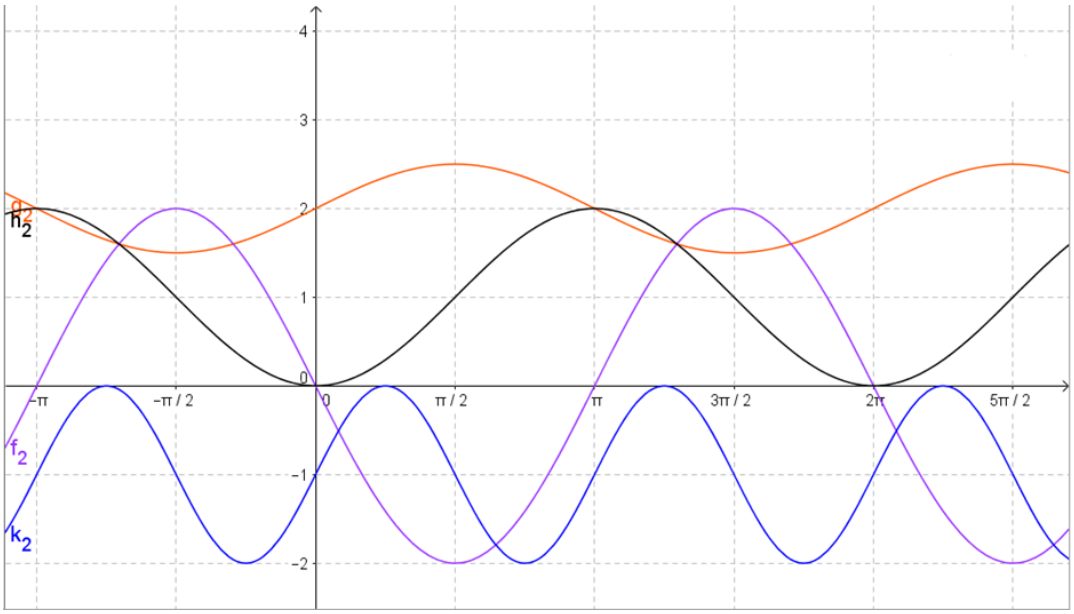

5' RÁADÁS:

- Csavarjunk be egy szál kókuszrudat egy írólapba, majd vágjuk el egy, a hengert 45°-os szögben metsző síkkal (késsel)!
- Terítsük ki a síkba a csomagolópapírt, a henger palástját!
- Milyen görbe lett a határoló vonala?

Szorgalmi feladat:

Próbálj kapcsolatot keresni:

1. Mekkora a henger átmérője, mekkora a sugara?
2. Hogyan lehetne ferdébben elvágott hengerhez jutni?

Used digital devices

Geogebra
Evaluation plan

A tanár a fóliára felrajzolt függvényeket ellenőrzi munka közben.
A tanóra végén az órai munka, aktivitás értékelése jeggyel.

Differentiation

Egyéni munka: mindenki a saját fóliáján ábrázolja a függvényt.
A tanár a fóliára felrajzolt függvényeket ellenőrzi munka közben.
Segítségnyújtás.

Homework, project task

A tanórához kapcsolódó házi feladat kijelölése:

Tk. 123.oldal Hf. 1.) - 3.)-ig feladatai

A házi feladat megoldására való felkészítés.

General subject(s)
matematika